小一

さんすうもんだい

なんじ なんじはん

がつ　　にち

なまえ

1 とけいの よみかたを ●—● で むすびましょう。

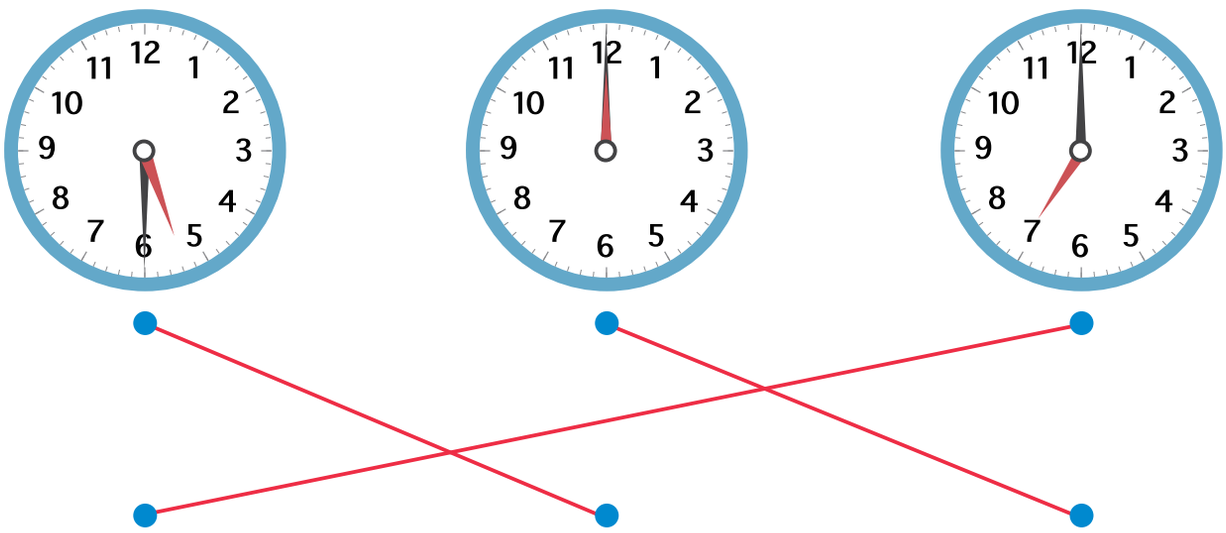

7じ　　5じはん　　12じ

2 11じ のとけいは あ、い の どちらでしょう。

あ

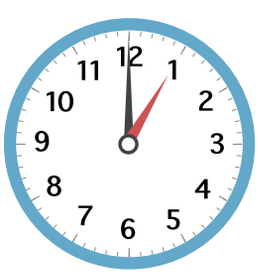

い

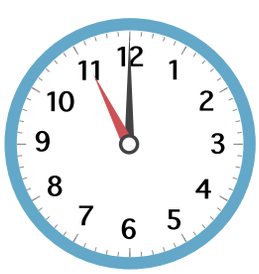

こたえ

い

3 9じはん のとけいは あ、い の どちらでしょう。

あ

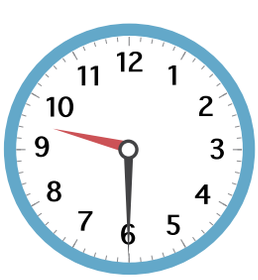

い

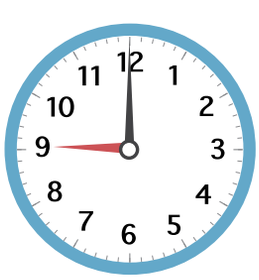

こたえ

あ

このプリントはウェブサイト（https://study.jitenon.jp/）から無料でダウンロードできます。©辞典オンライン