小一

さんすうもんだい

10までのたしざん

がつ　　にち

なまえ

たしざんを しましょう。

1

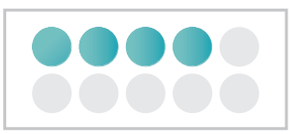

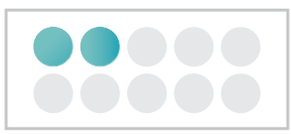

4 ＋ 2 ＝ こたえ 6

2

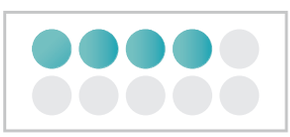

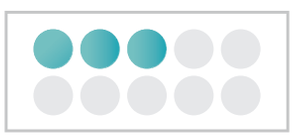

4 ＋ 3 ＝ こたえ 7

3

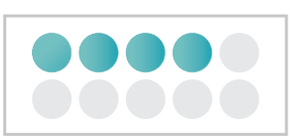

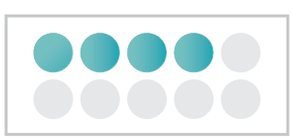

4 ＋ 4 ＝ こたえ 8

4

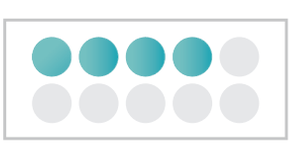

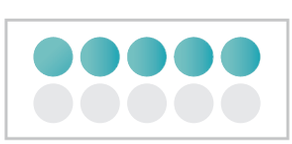

4 ＋ 5 ＝ こたえ 9

5

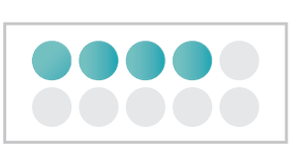

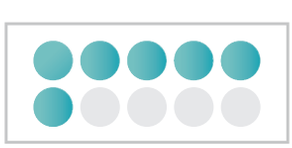

4 ＋ 6 ＝ こたえ 10

このプリントはウェブサイト（https://study.jitenon.jp/）から無料でダウンロードできます。©辞典オンライン