小一

さんすうもんだい

のこりはいくつ/ちがいはいくつ

がつ　　にち

なまえ

とりは のこり なんわに なりますか。
えを みて □ に しきと こたえを かきましょう。

1

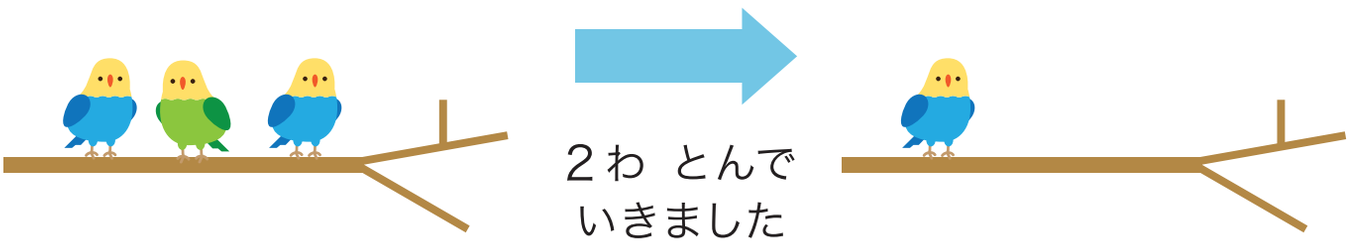

しき　3 − 2 = 1

こたえ　1 わ

2

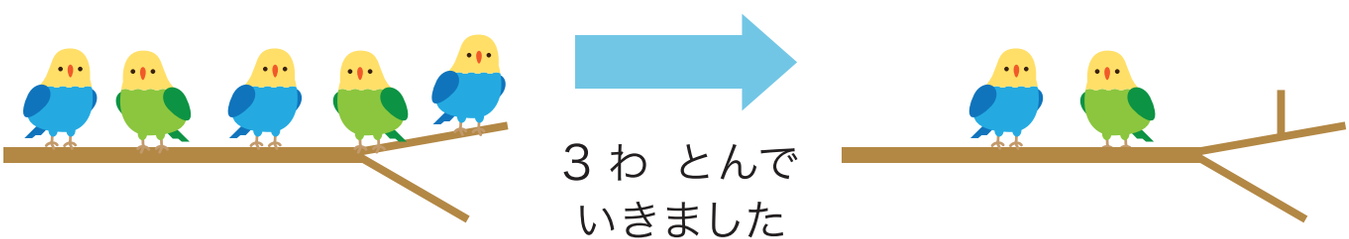

しき　5 − 3 = 2

こたえ　2 わ

3

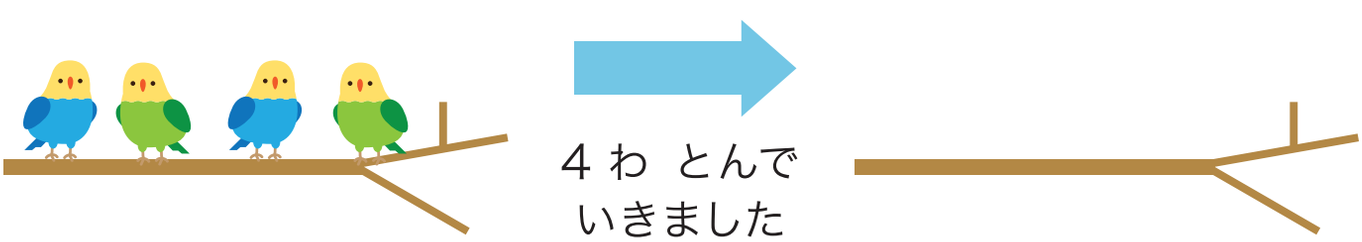

しき　4 − 4 = 0

こたえ　0 わ

このプリントはウェブサイト（https://study.jitenon.jp/）から無料でダウンロードできます。©辞典オンライン