小一

さんすうもんだい

のこりはいくつ/ちがいはいくつ

がつ　　にち

なまえ

のこりは いくつ でしょう。

1

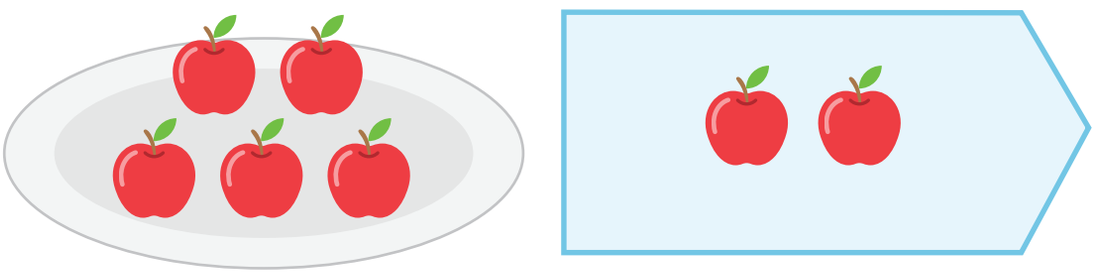

りんごが 5こ あります。2こ たべました。

こたえ　3　こ

2

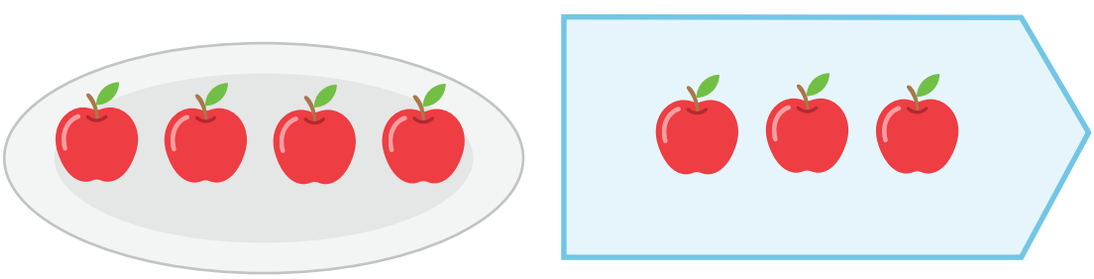

りんごが 4こ あります。3こ たべました。

こたえ　1　こ

3

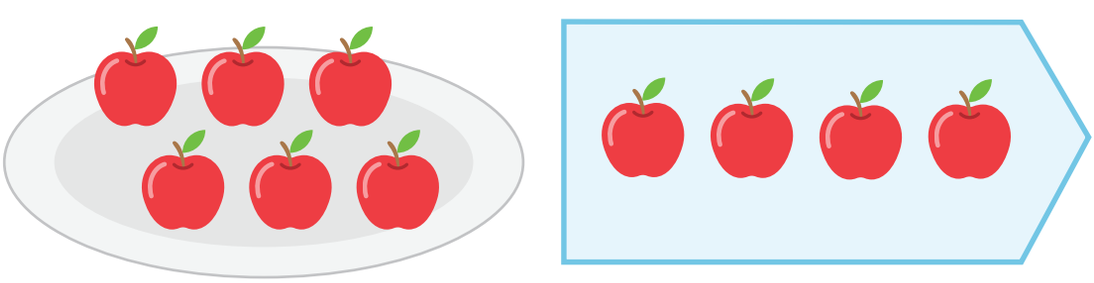

りんごが 6こ あります。4こ たべました。

こたえ　2　こ

4

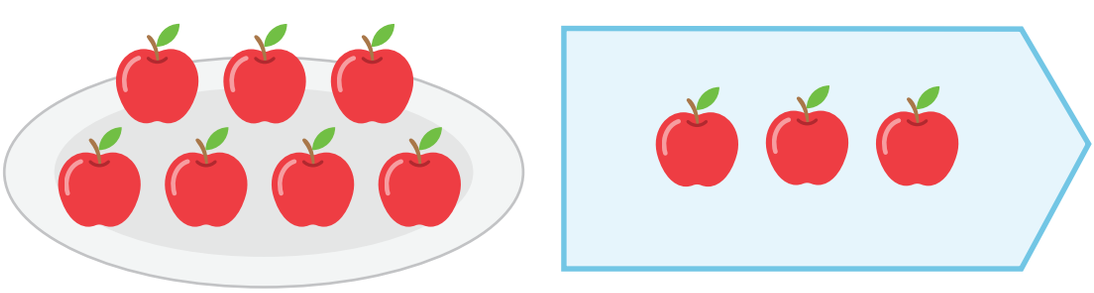

りんごが 7こ あります。3こ たべました。

こたえ　4　こ

このプリントはウェブサイト（https://study.jitenon.jp/）から無料でダウンロードできます。©辞典オンライン