小一

さんすうもんだい

いくつといくつ

がつ　　にち

なまえ

□ に あてはまる かずを かきましょう。

1 あといくつで 6 に なりますか。

① 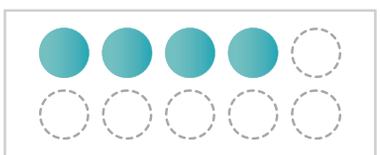 と □

② 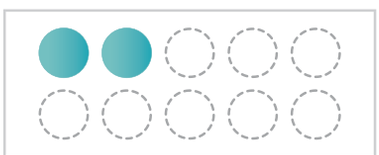 と □

③ 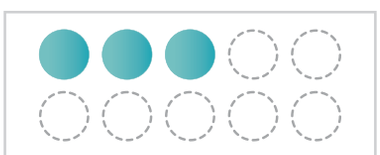 と □

④ 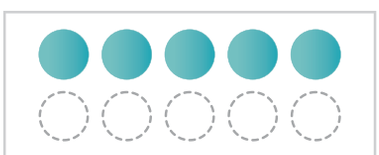 と □

2 あといくつで 7 に なりますか。

① 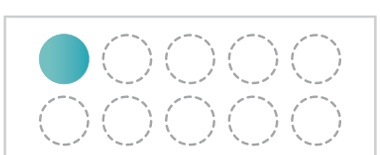 と □

② 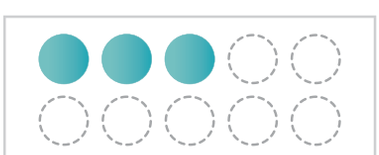 と □

③ 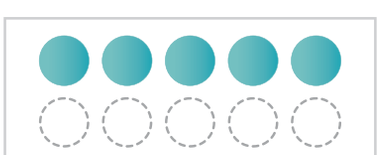 と □

④ 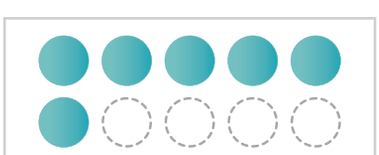 と □

3 あといくつで 8 に なりますか。

① 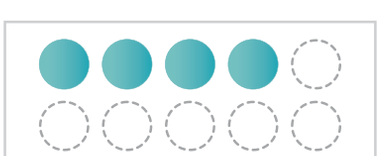 と □

② 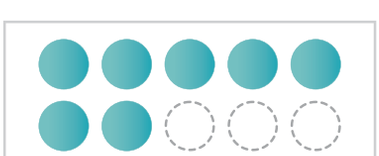 と □

③ 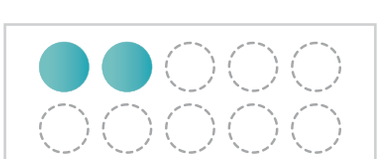 と □

④ 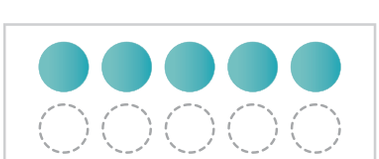 と □

このプリントはウェブサイト（https://study.jitenon.jp/）から無料でダウンロードできます。©辞典オンライン