小一

さんすうもんだい

いくつといくつ

がつ　　にち

なまえ

□ に あてはまる かずを かきましょう。

1 あといくつで 9 に なりますか。

① 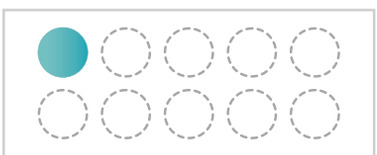 と □

② 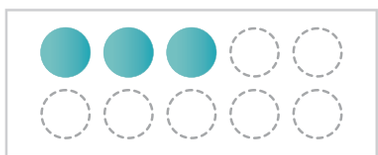 と □

③ 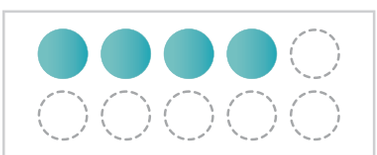 と □

④ 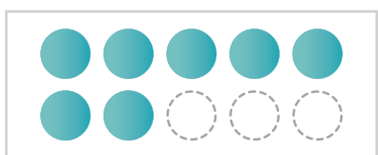 と □

⑤ 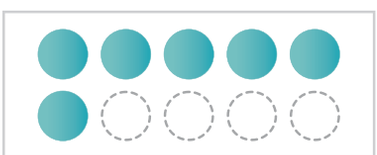 と □

⑥ 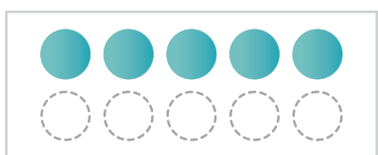 と □

2 あといくつで 10 に なりますか。

① 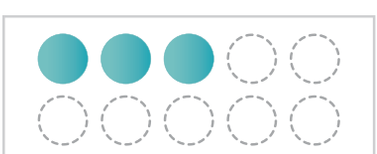 と □

② 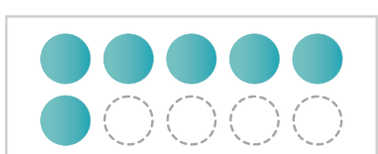 と □

③ 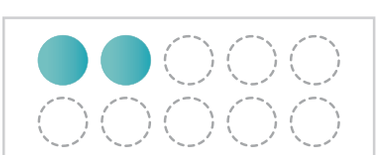 と □

④ 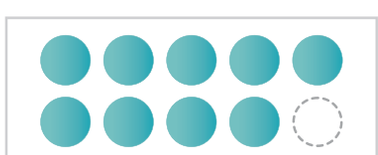 と □

⑤ 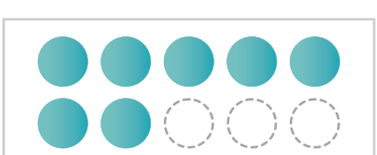 と □

⑥ 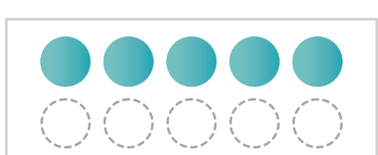 と □

このプリントはウェブサイト（https://study.jitenon.jp/）から無料でダウンロードできます。©辞典オンライン