小二

さんすうもんだい

# 三角形と四角形

がつ　　にち

なまえ

## 1 つぎの 形の 中から 長方形を 見つけて すべて こたえましょう。

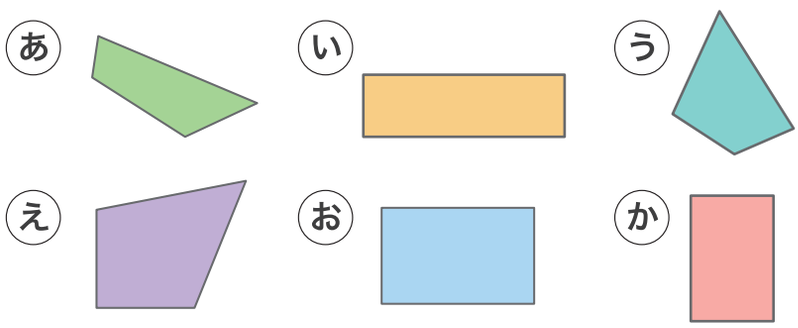


## 2 つぎの 形の 中から 正方形を 見つけて すべて こたえましょう。

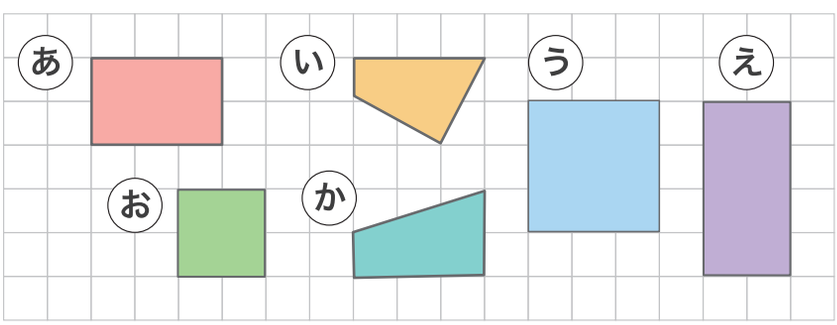


## 3 辺を 書きたして つぎの 形を 書きましょう。

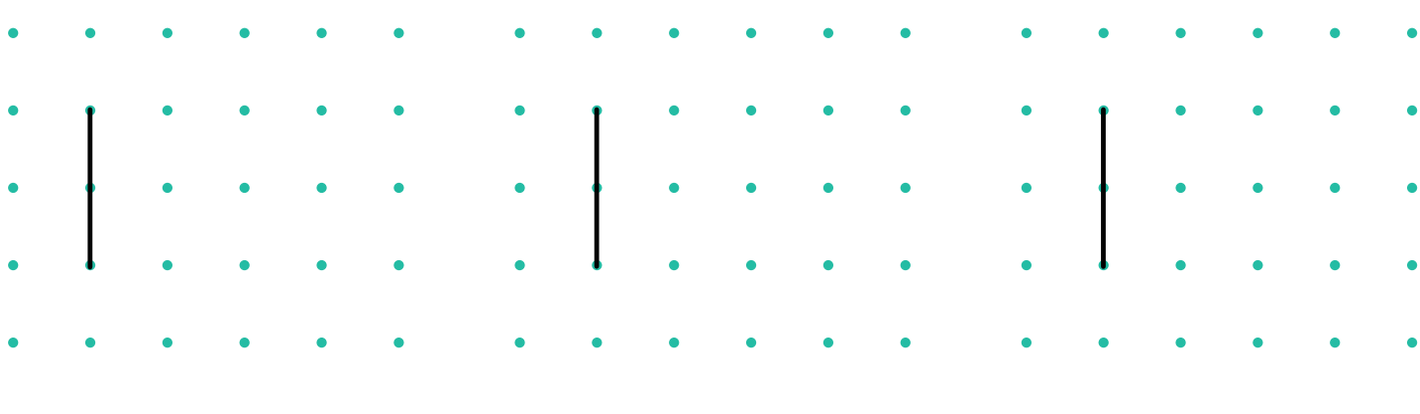

① 四角形　　② 長方形　　③ 正方形

このプリントはウェブサイト（https://study.jitenon.jp/）から無料でダウンロードできます。©辞典オンライン