小一

さんすうもんだい

3つのかずのたしざん

がつ　　にち

なまえ

あわせて いくつに なるでしょう。

1

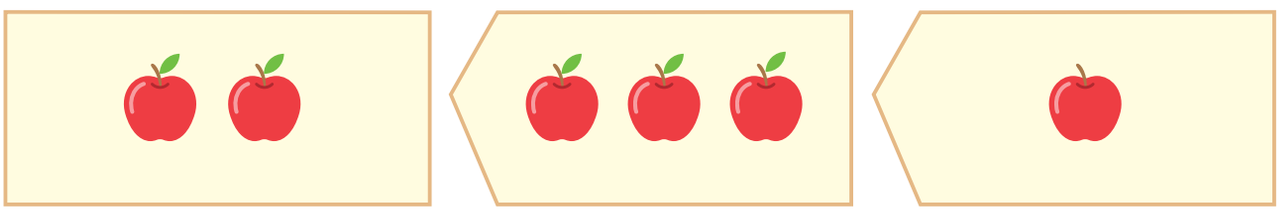

りんごが 2こあります　　3こもらいました　　1こもらいました

しき　2 ＋ □ ＋ □ ＝ □　　こたえ □ こ

2

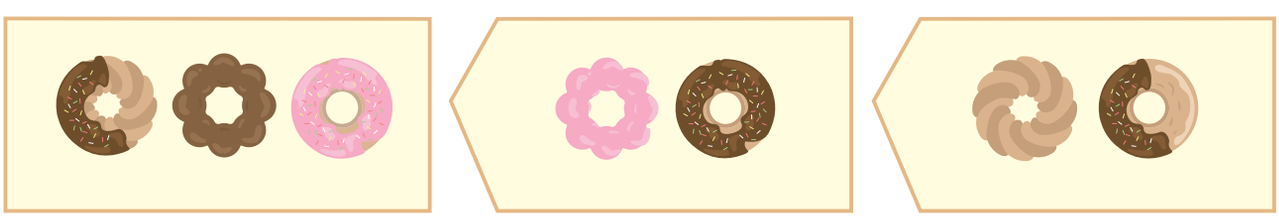

どーなつが 3こあります　　2こもらいました　　2こもらいました

しき　3 ＋ □ ＋ □ ＝ □　　こたえ □ こ

3

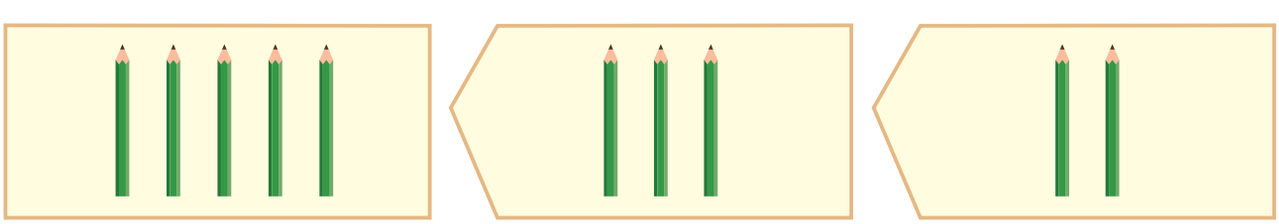

えんぴつが 5ほんあります　　3ぼんもらいました　　2ほんもらいました

しき　5 ＋ □ ＋ □ ＝ □　　こたえ □ ほん

このプリントはウェブサイト（https://study.jitenon.jp/）から無料でダウンロードできます。©辞典オンライン