小一

さんすうもんだい

おおきさくらべ / かさくらべ

がつ　　にち

なまえ

1 みずが おおく はいって いるのは どちらでしょう。

①

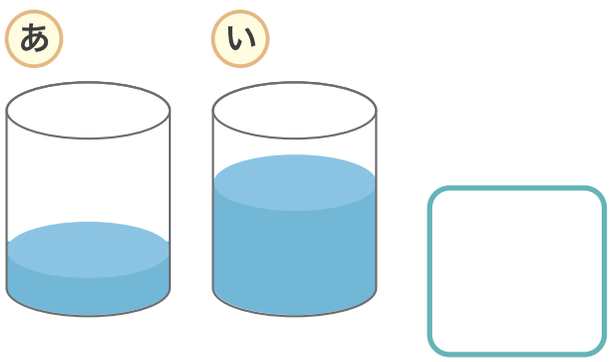

②

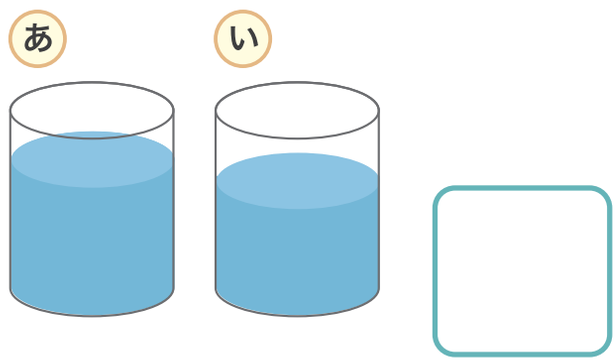

③

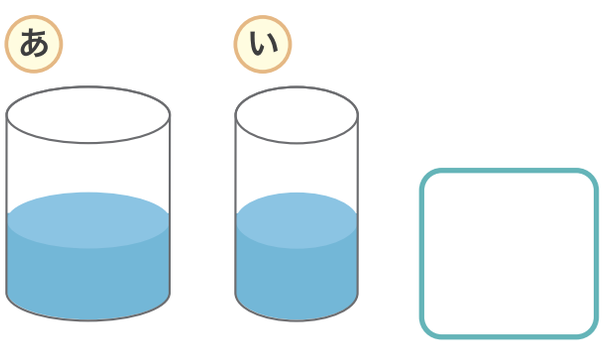

④

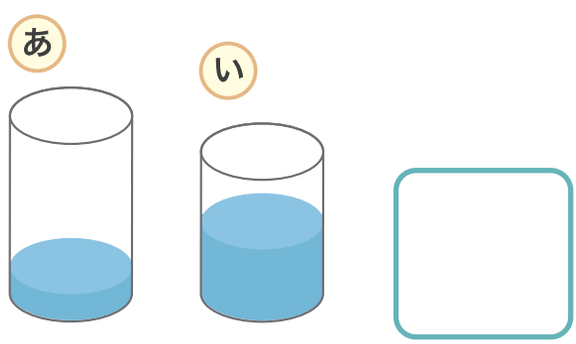

2 みずが いちばん おおく はいって いるのは どれでしょう。

①

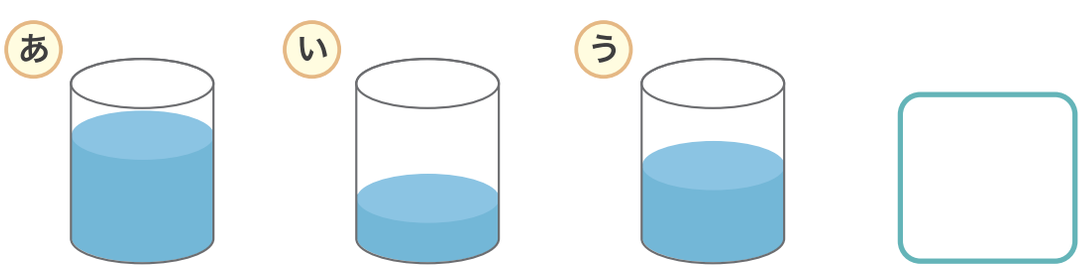

②

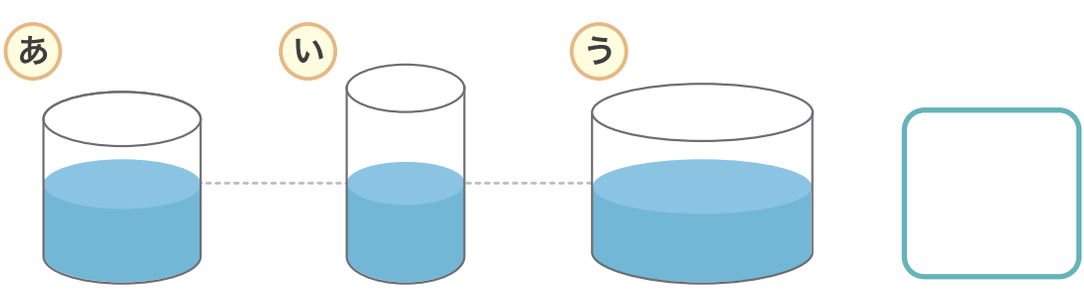

このプリントはウェブサイト（https://study.jitenon.jp/）から無料でダウンロードできます。©辞典オンライン