小一

さんすうもんだい

20よりおおきいかず

がつ　　にち

なまえ

1 かずを かぞえて □ に かきましょう。

①

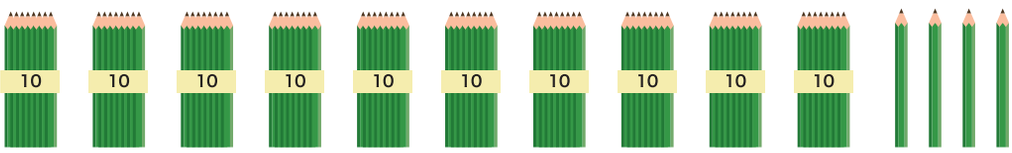

②

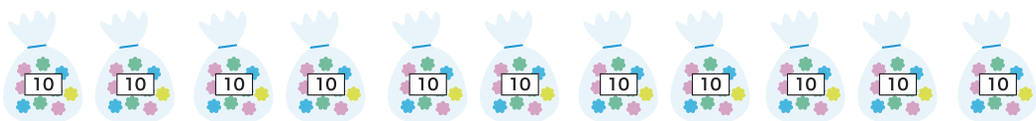

③

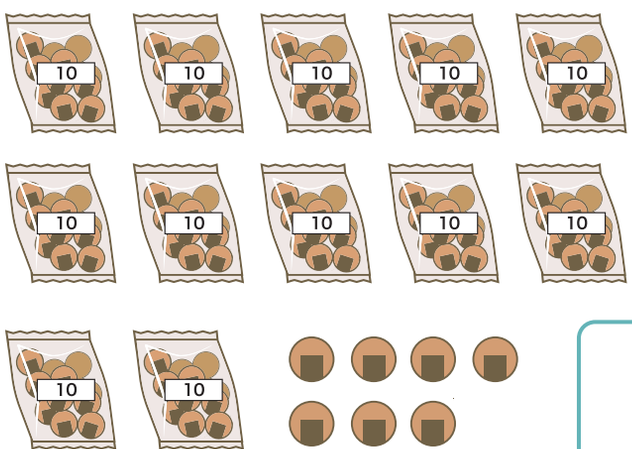

④

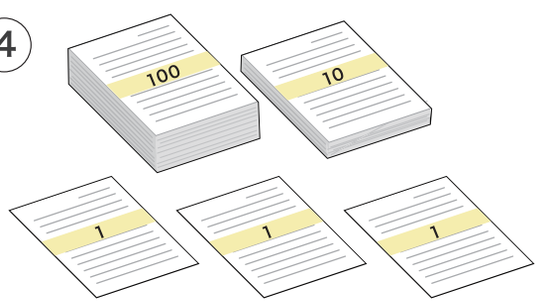

2 あてはまる かずを □ に かきましょう。

① 100 と 5 で □

② 100 と 10 で □

③ 100 と 14 で □

④ 100 と 18 で □

⑤ 120 は 100 が □ こと 10 が □ こ のかず です。

このプリントはウェブサイト（https://study.jitenon.jp/）から無料でダウンロードできます。©辞典オンライン