小一

さんすうもんだい

のこりはいくつ/ちがいはいくつ

がつ　　にち

なまえ

のこりは いくつ でしょう。

1

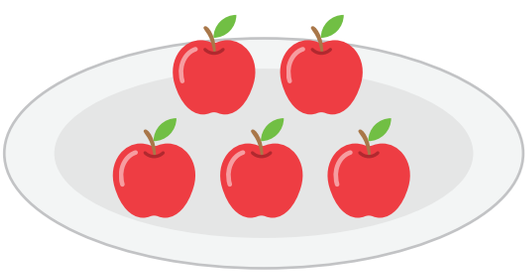

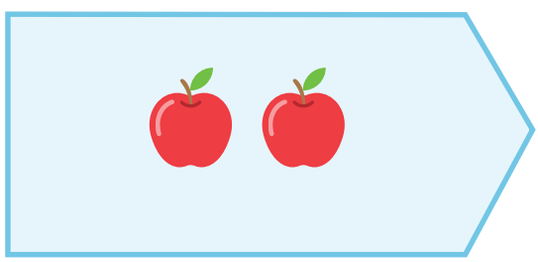

りんごが 5こ あります。2こ たべました。

こたえ

こ

2

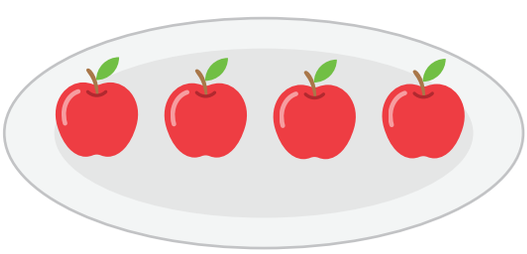

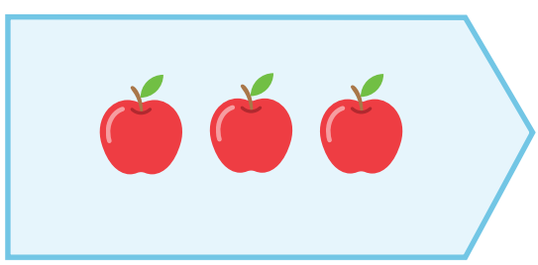

りんごが 4こ あります。3こ たべました。

こたえ

こ

3

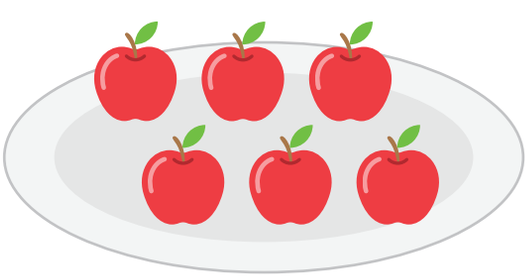

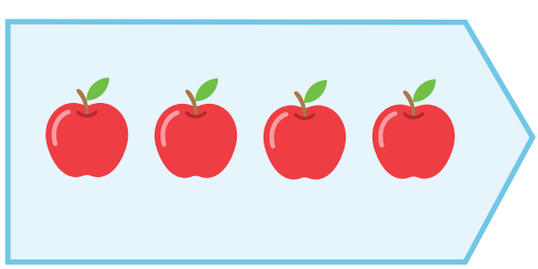

りんごが 6こ あります。4こ たべました。

こたえ

こ

4

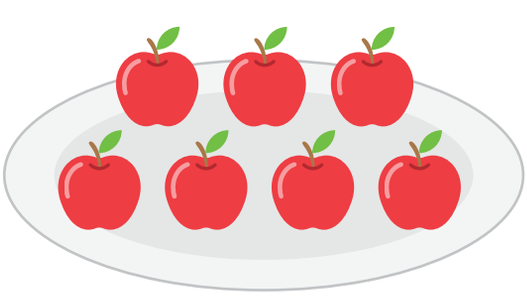

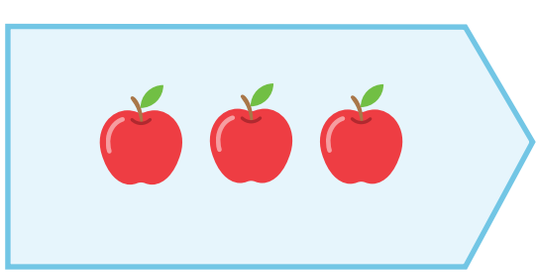

りんごが 7こ あります。3こ たべました。

こたえ

こ

このプリントはウェブサイト（https://study.jitenon.jp/）から無料でダウンロードできます。©辞典オンライン